Rechen-Torwand

Name: _____

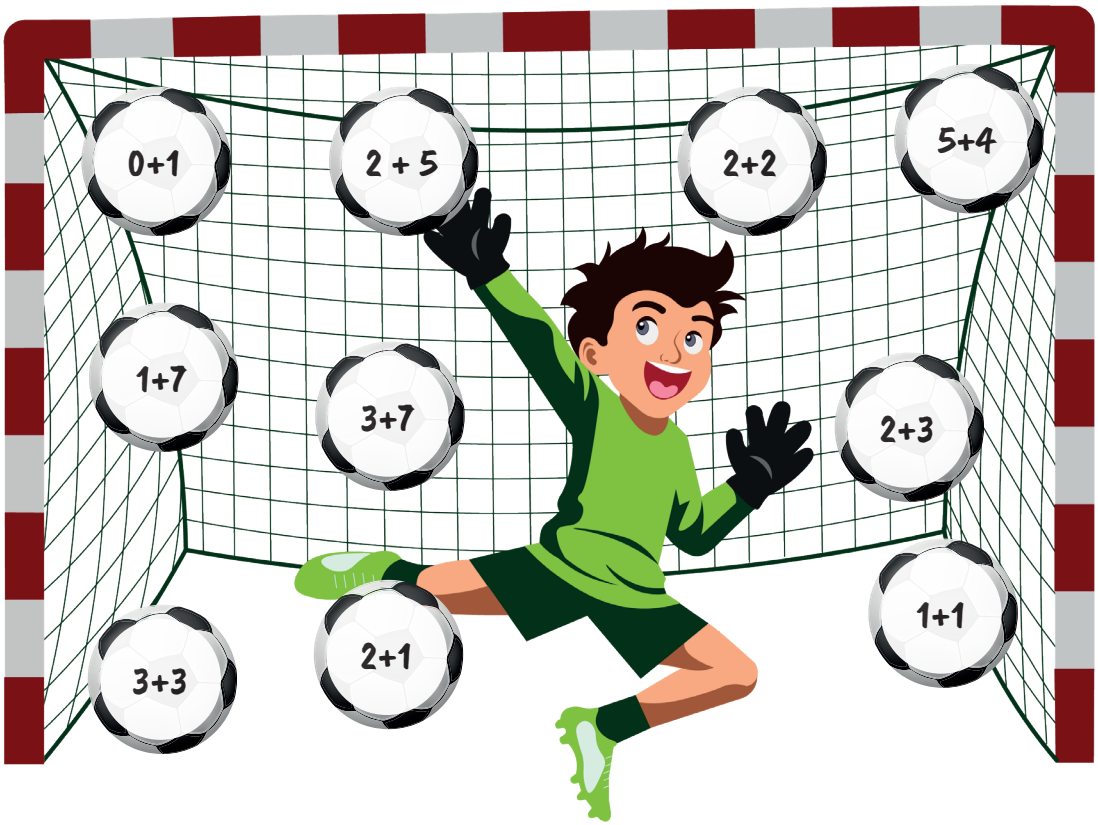

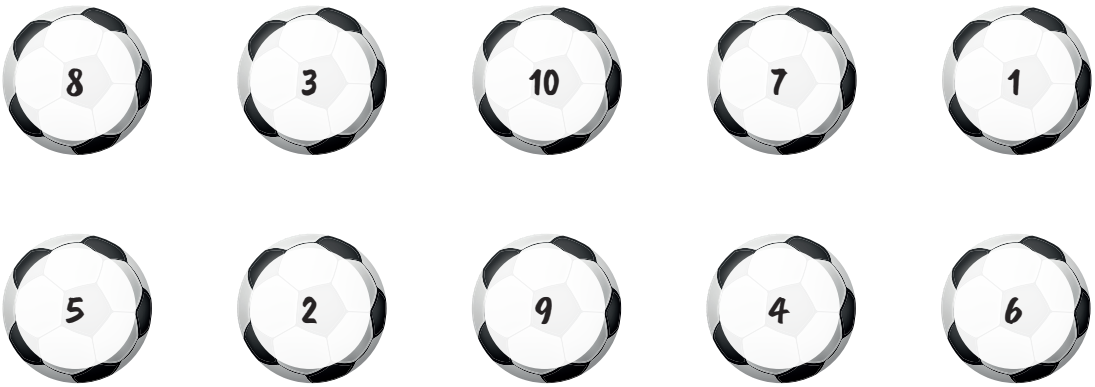

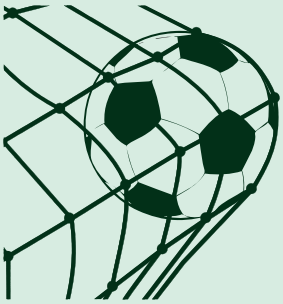

Welche Rechnung passt zu welchem Ergebnis?
Verbinde richtig!

Wer schießt das Tor?

Name: _____

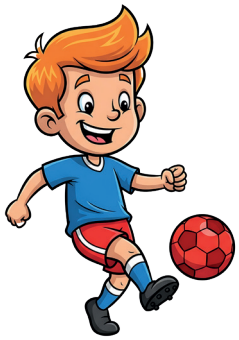

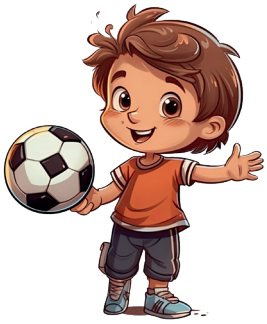

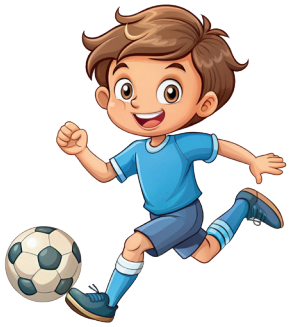

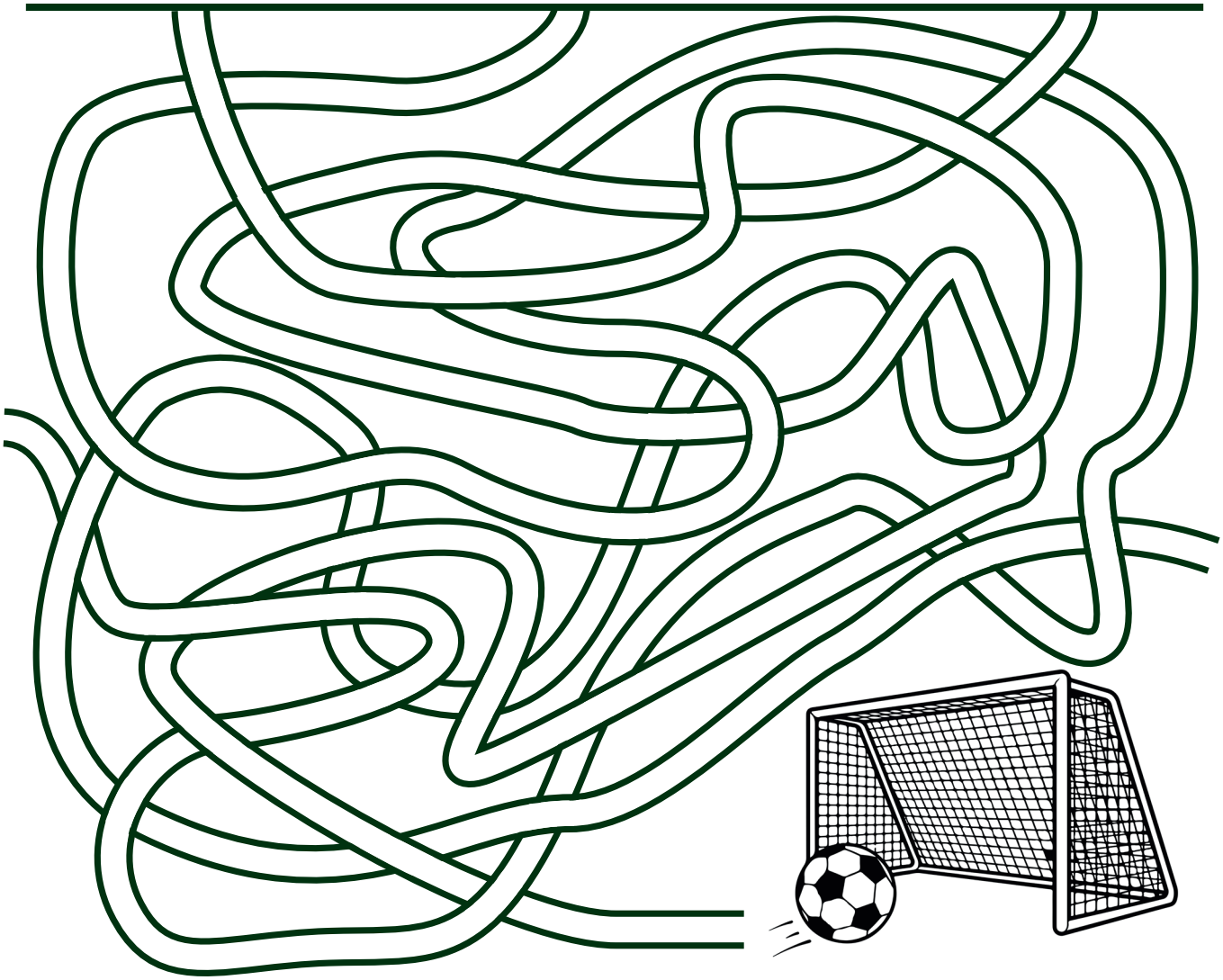

Spure den richtigen Weg nach und finde den Torschützen.

Finde den Fehler

Name: _____

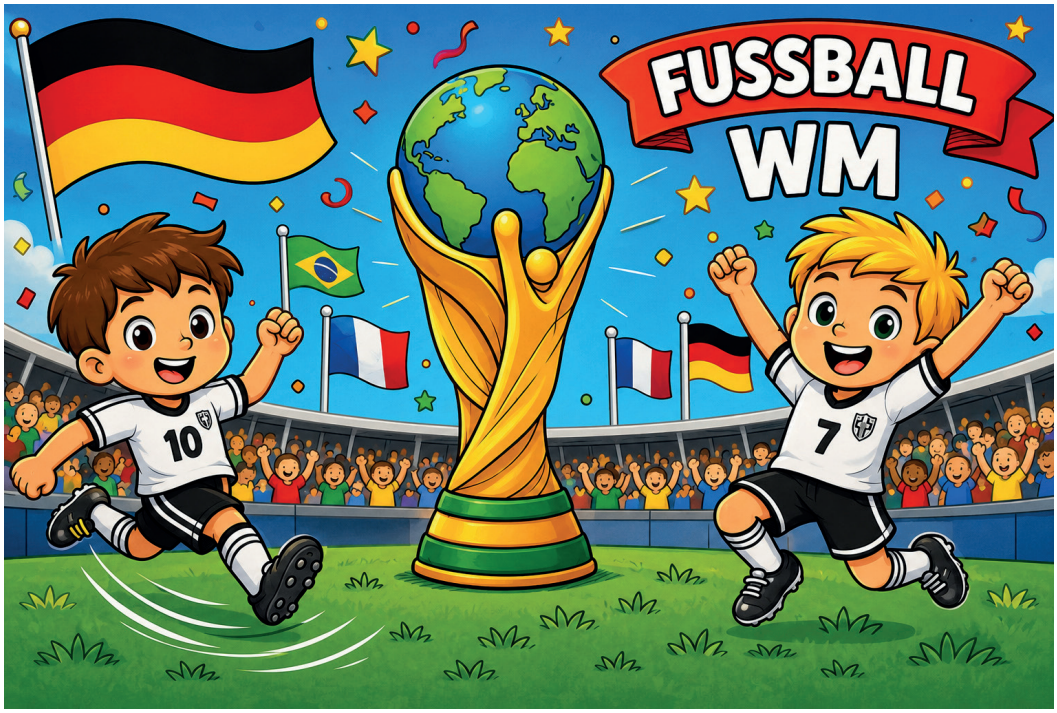

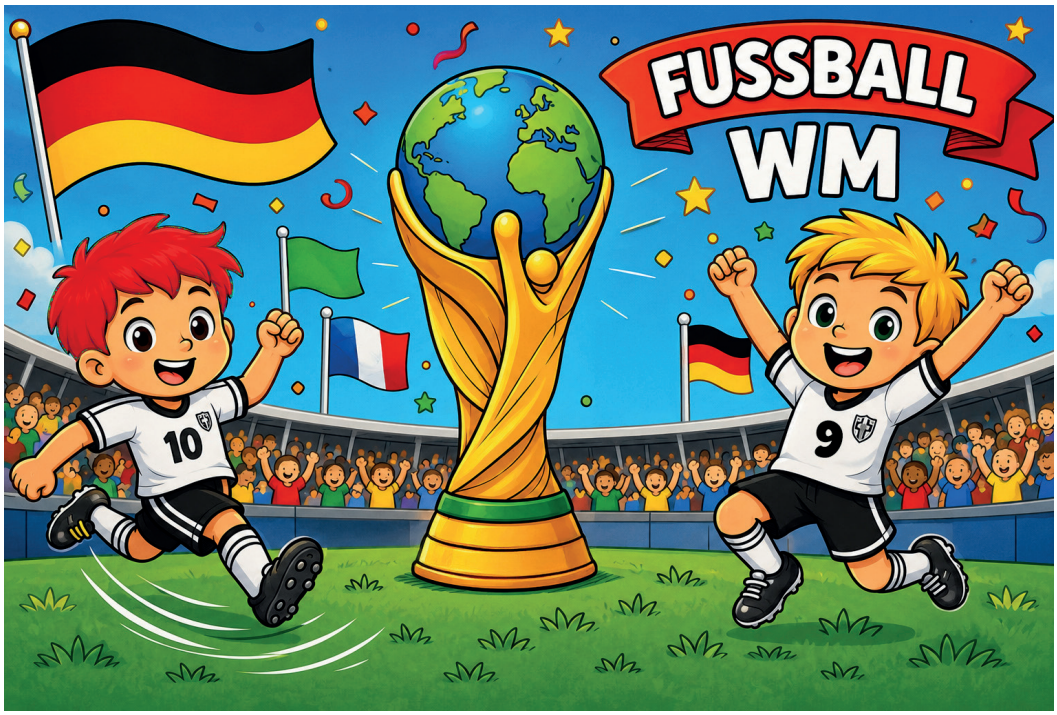

Vergleiche beide Bilder und finde alle 7 Fehler.

Lösungen

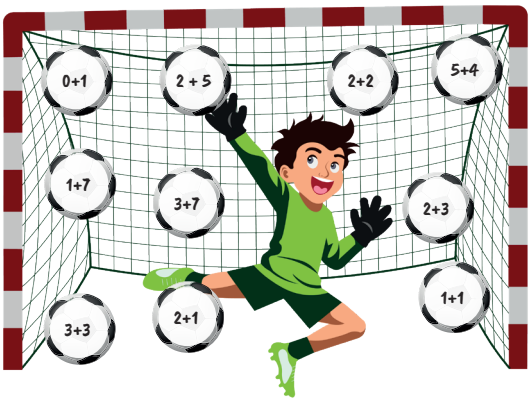

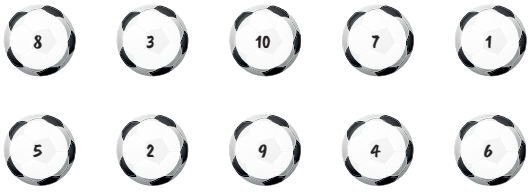

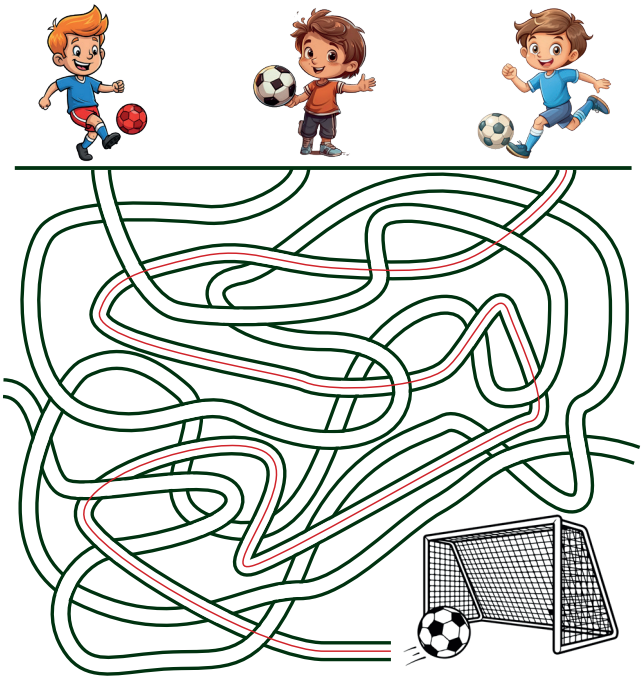

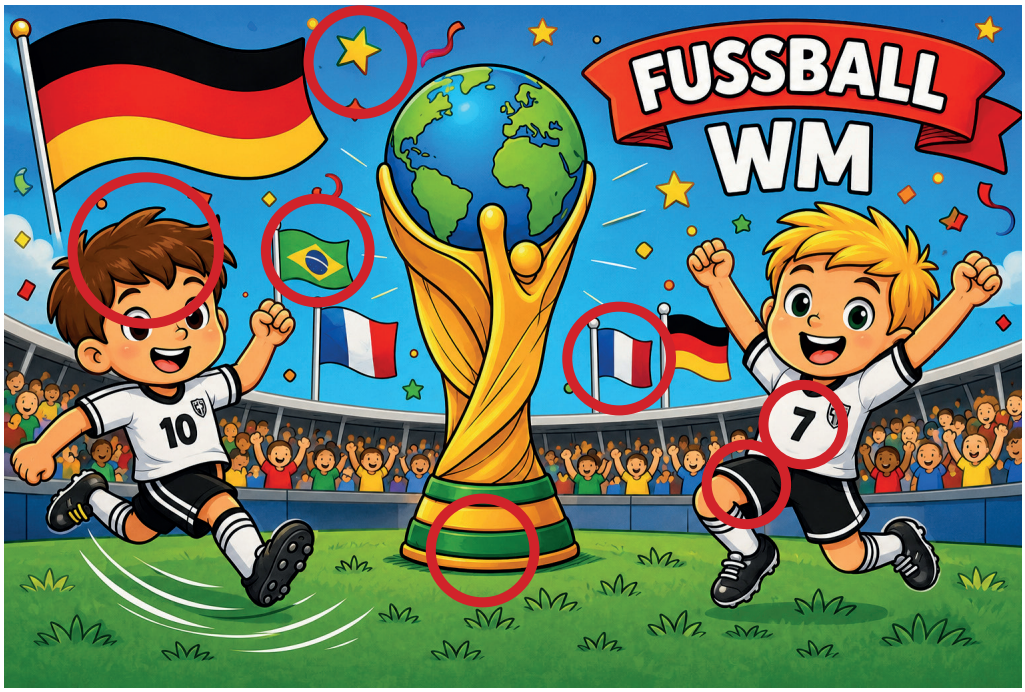

Hier kannst du deine Ergebnisse überprüfen.